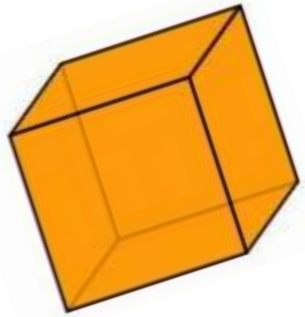

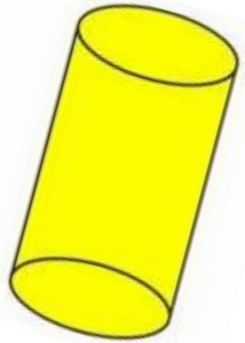

Geometría 6

Objetivo: Reconocer poliedros y cuerpos redondos

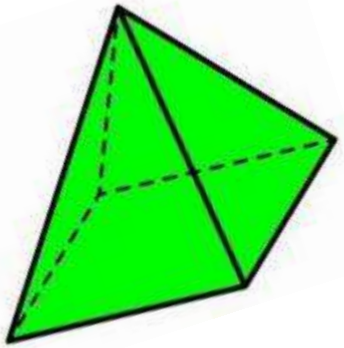

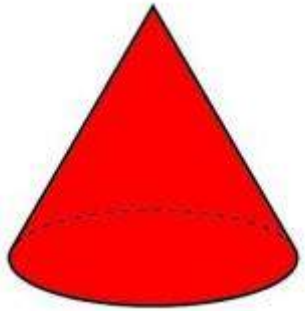

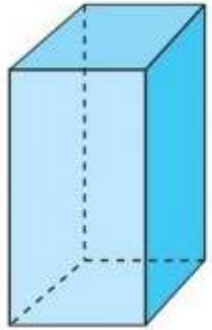

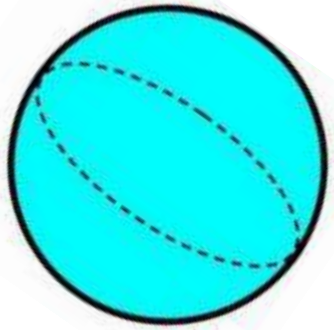

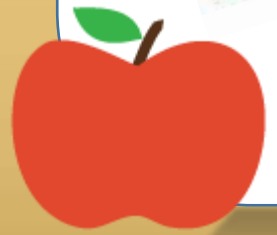

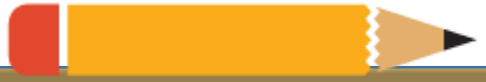

Observa la situación y responde en voz alta:

Poliedros y cuerpos redondos

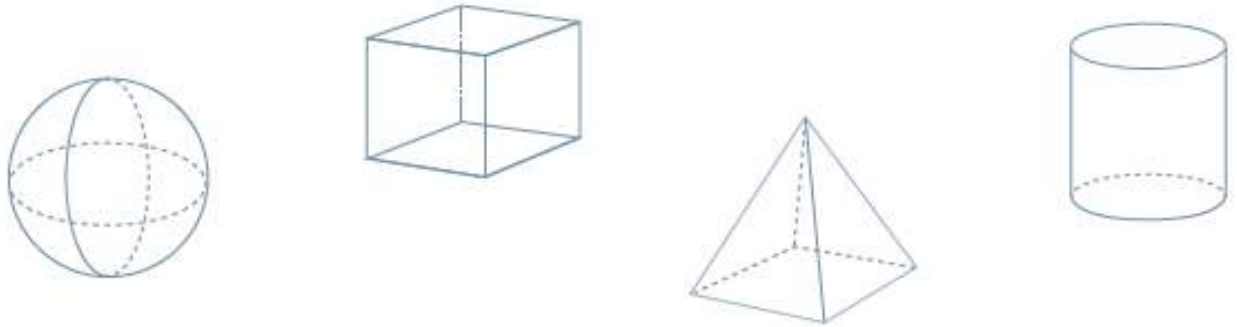

- ¿Qué cuerpos tienen solo superficies planas? Píntalos de color .
- ¿Qué cuerpos tienen al menos una superficie curva? Píntalos de color .
- ¿A qué figuras geométricas se asemejan las caras de los cuerpos indicados? Dibújalas.

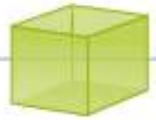

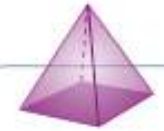

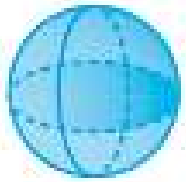

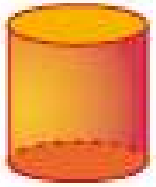

- ¿Qué nombres reciben los siguientes cuerpos?

¿Sabías que...?

Las figuras geométricas llamadas **paralelógramos** son:

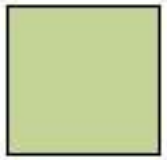

Cuadrado

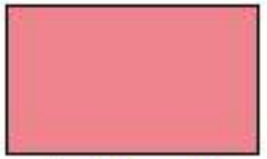

Rectángulo

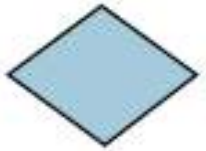

Rombo

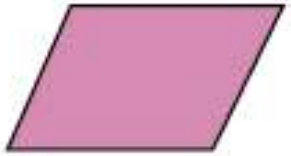

Romboide

Ahora escribe en tu cuaderno:

Cuerpos geométricos

Cuerpos geométricos
Tienen 3 dimensiones (3D)

Poliedros
Todas sus caras son superficies planas.

Prismas

- Tienen dos caras basales poligonales.
- Las caras laterales son paralelógramos.
- Tienen vértices y aristas.

Cubo

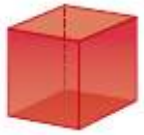

Paralelepípedo

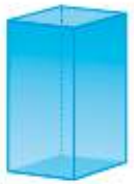

Pirámides

- Tienen una cara basal poligonal.
- Sus caras laterales son triángulos.
- Tienen vértices y aristas. El vértice superior es llamado cúspide.

Pirámide de base triangular

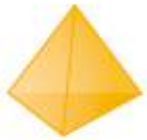

Pirámide de base cuadrada

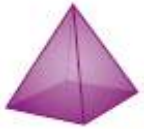

Cuerpos redondos
Tienen al menos una superficie curva.

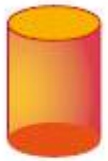

Cilindro

- Tiene dos caras basales circulares y una superficie lateral curva.

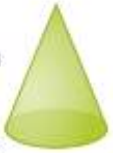

Cono

- Tiene una cara basal circular, una superficie lateral curva y un vértice llamado cúspide.

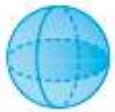

Esfera

- Tiene solo una superficie curva.

Finalmente trabaja en tu guía: “Poliedros y cuerpos redondos ”

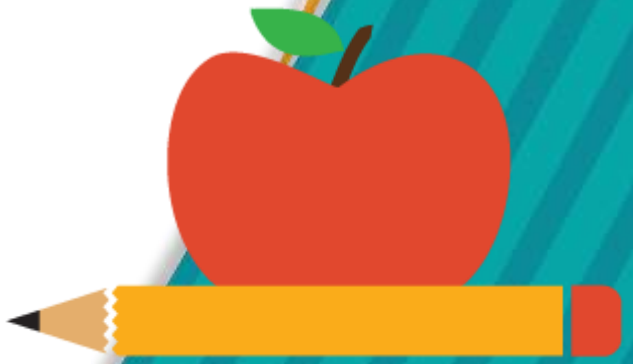

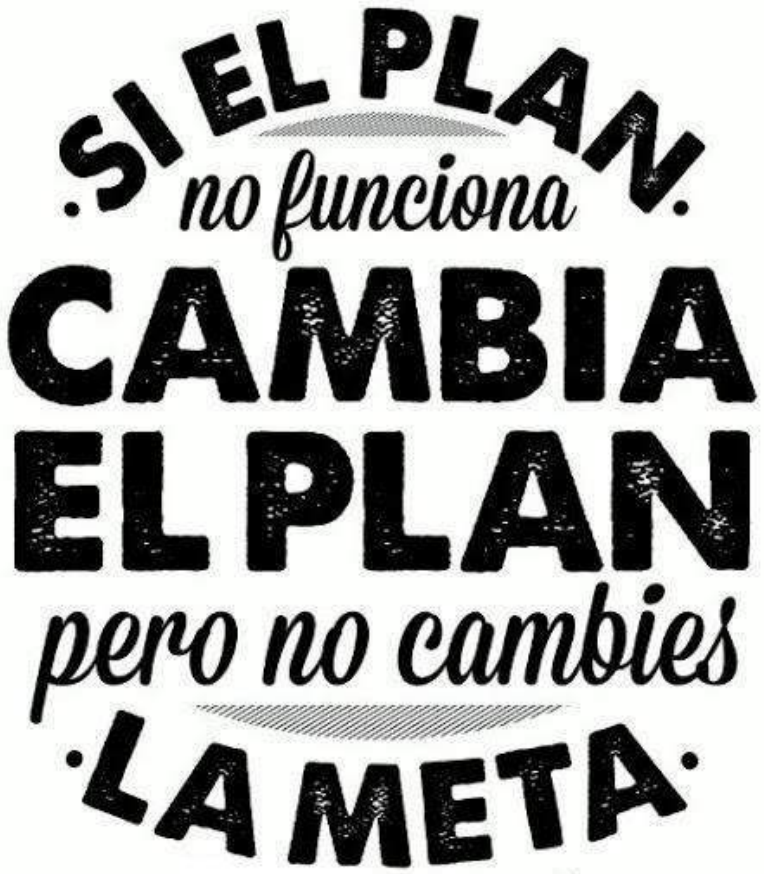
SI EL PLAN
no funciona
CAMBIA
EL PLAN
pero no cambies
LA META