Colegio San Carlos de Quilicura
Matemática/Primero Básico
YBJ/2020

GUÍA DE NÚMEROS ORDINALES

Nombre:	Curso:	Fecha:

OBJETIVO DE APRENDIZAJE:
Identificar el orden de los elementos de una serie, utilizando números ordinales del primero (1º) al décimo (10º).

1.

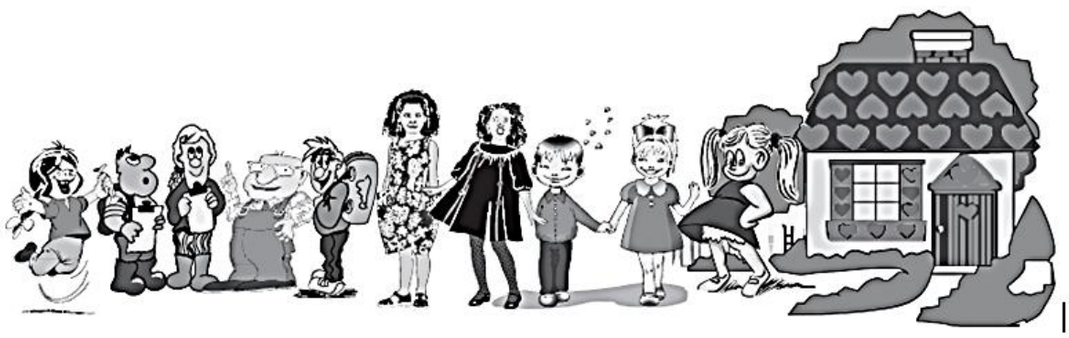

Los niños van a la fiesta de Margarita. Observe la imagen:

a) Complete según la posición en que se encuentran los niños (de derecha a izquierda):

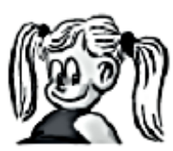	Va en primer lugar	Va.....
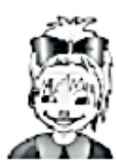	Va en..... lugar	Va..... 2°.....
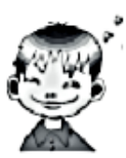	Va en..... lugar	Va.....
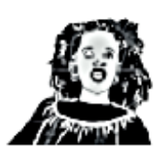	Va en ..... lugar	Va.....

b) Encierre en un círculo la respuesta correcta:

a)	En el séptimo lugar va:	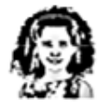	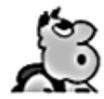	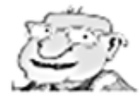
b)	En el quinto lugar va:	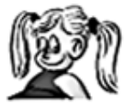	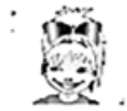	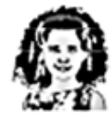
c)	En el noveno lugar va:	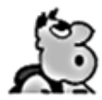	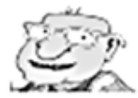	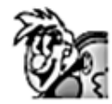
d)	En el décimo lugar va:	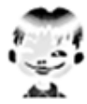	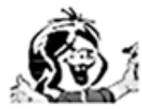	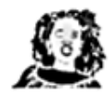

2. Enumere los pisos del edificio:

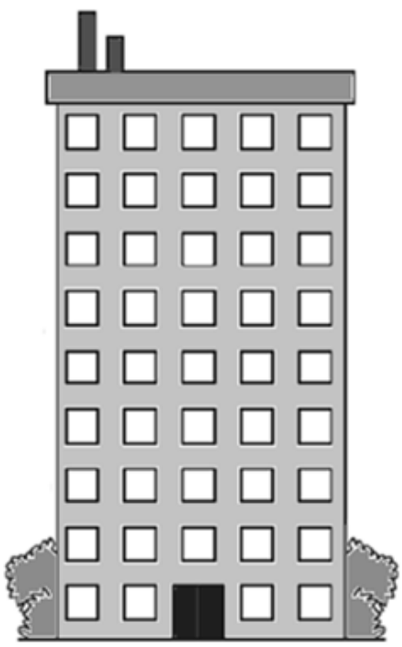	Marque con una X una ventana del quinto piso.
	Encierre con una línea una ventana del tercer piso.
	Dibuje una estrella en el octavo piso.
	Pinte una ventana del sexto piso.

3.

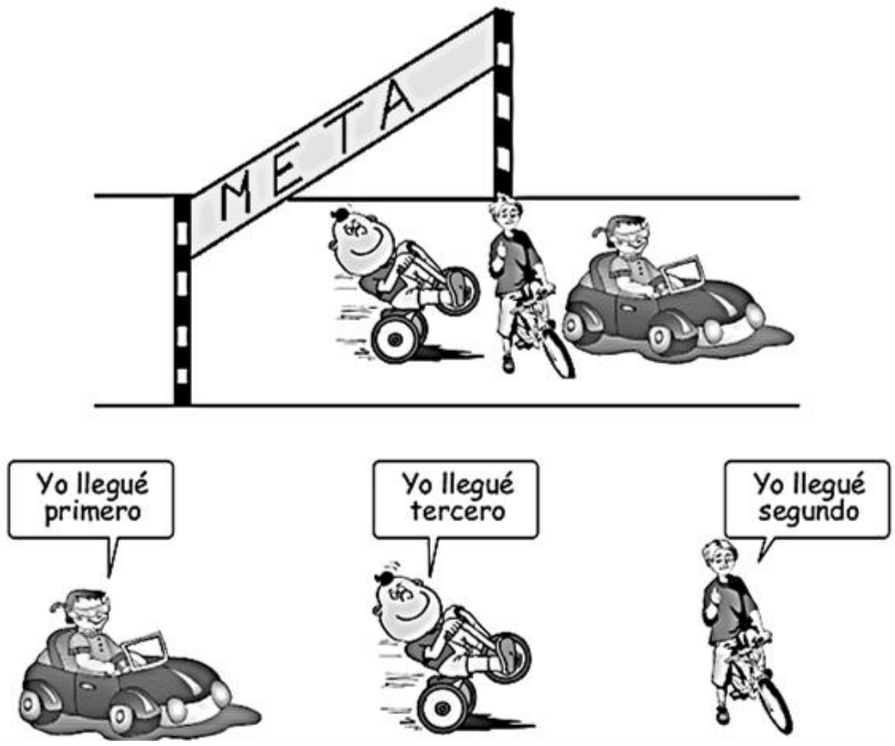

Observe estas imágenes:

¡MUY BIEN!